| TP N°8 | TR CN | FR CN | TR cv | FR cv | Montage modulaire | Pupitre Haas |
|---|---|---|---|---|---|---|
| Série : 4 | | | Ajustage | Tri Dim | SW / EFICN | Étude de fabrication |
| Ensemble : Imprimante 3D | | | | Pièce : Support roulement Axe Z | | Rep N° 64 |

# Fiche activité élève

Nom : . . . . . Prénom : . . . . . Date : . . . . . .

| Relations entre activités et compétences professionnelles | | | | | | |
|---|---|---|---|---|---|---|
| Activités 1 : PRÉPARATION DE LA FABRICATION | | | Évaluation | | | |
| Unités | C1 | S'INFORMER, ANALYSER, COMMUNIQUER | -- | - | + | ++ |
| U11 | C11 | Analyse des données fonctionnelles et des données de définition, d'un ensemble, d'une pièce, d'un composant. | | | | |
| U2 | C12 | Analyser des données opératoires relatives à la chronologie des étapes de production d'un produit. | | | | |
| U31 | C13 | Analyser des données de gestion. (en entreprise). | | | | |
| U31 | C14 | Émettre des propositions de rationalisation et d'optimisation d'une unité de production. (en entreprise). | | | | |
| Activités 2 : LANCEMENT ET SUIVI D'UNE PRODUCTION QUALIFIÉE | | | | | | |
| Unités | C2 | PRÉPARER | -- | - | + | ++ |
| U33 | C21 | Établir un processus d'usinage. | | | | |
| U2 | C22 | Choisir des outils et des paramètres de coupe. | | | | |
| U2 | C23 | Élaborer un programme avec un logiciel de FAO. | | | | |
| U11 | C24 | Établir un mode opératoire de contrôle. | | | | |
| Activités 3 : RÉALISATION EN AUTONOMIE DE TOUT OU PARTIE D'UNE FABRICATION | | | | | | |
| Unités | C3 | INSTALLER, METTRE EN ŒUVRE, CONDUIRE | -- | - | + | ++ |
| U32 | C31 | Installer l'environnement de production. (porte pièces, outils et porte outils) | | | | |
| U31/U33 | C32 | Mettre en œuvre un moyen de production. (en entreprise) | | | | |
| U32/U33 | C33 | Contrôler une pièce. | | | | |
| U32 | C34 | Contrôler et suivre la production. | | | | |
| Activités 4 : MAINTENANCE DE PREMIER NIVEAU. REMISE EN ÉTAT APRÈS ARRÊT | | | | | | |
| Unités | C4 | MAINTENIR, REMETTRE EN ÉTAT | -- | - | + | ++ |
| U31 | C41 | Contribuer à assurer la sécurité et la fiabilité de fonctionnement d'un système de production. (en entreprise) | | | | |
| U31 | C42 | Mettre en œuvre une procédure de diagnostic. (en entreprise) | | | | |
| U33 | C43 | Effectuer la maintenance systématique de premier niveau. | | | | |

**E1 : Épreuve scientifique et technique.**
Sous épreuve E11 Analyse et exploitation de données technique (2h+2h, Coefficient : 3)
**E2 : Épreuve de technologie.**
Élaboration d'un processus d'usinage (4h, Coefficient : 3)
**E3 : Épreuve pratique prenant en compte la formation en milieu professionnel.**
Sous épreuve E31 Réalisation et suivi de production en entreprise (Orale 30 min, Coefficient : 2)
Sous épreuve E32 Lancement et suivi d'une production qualifiée (5h, Coefficient : 3)
Sous épreuve E33 Réalisation en autonomie de tout ou partie d'un fabrication (4h, Coefficient : 3)

| A partir de tout ou partie de… |
|---|
| Fiche « activité élève ». |
| Plan de détail « Support roulement Axe Z ». |
| Feuille pour le dessin 1 et 2 des contrôles géométriques. |
| Feuille pour le contrôle de la coaxialité et de la localisation /parallélisme. |
| Un tableau noir. |
| Mallette de montage modulaire « NORELEM ». |
| Boite de cale étalon. |
| Le classeur de technologie et le livre « Guide pratique de la productique ». |
| La pièce REP 64. |

**On demande de…**

**Complétez la fiche « Activité élève »**

***Contrôle (1) de coaxialité***
***Contrôle (2) de localisation / parallélisme***
***Sur le tableau noir, à la craie :***

**Dessinez les pièces en 2 vues (une pièce par face de tableau)**
**Sur les 2 vues, représentez :**

* La surface de référence
* La surface à contrôler
* La zone de tolérance

***Appelez le professeur***

**Sur la feuille N°4 pour les deux contrôles :**

* Coloriez la surface de référence en rouge
* Coloriez la surface à contrôler en vert
* Représentez et colorier la zone de tolérance
* Redessinez les symboles de tolérances géométriques et les repères d'éléments de références

***Appelez le professeur***

**Sur la feuille N°5 et N°6 pour les deux contrôles :**

* Dessinez les éléments nécessaires pour les deux contrôles géométriques
* Coloriez en rouge la surface de référence, en vert la surface à contrôler et en bleu la zone de tolérance
* Redessinez les symboles de tolérances géométriques et les repères d'éléments de références

***Avec la mallette de montage modulaire « NORELEM ».***

* ***Réalisez le montage de contrôle « coaxialité »*** pour un « auto contrôle » sur site de production
* Contrôlez une série de 5 pièces, relevez les valeurs et compléter la feuille page N°7

***Appelez le professeur***

* ***Réalisez le montage de contrôle « localisation » / « parallélisme »*** pour un « auto contrôle » sur site de production
* Contrôlez une série de 5 pièces, relevez les valeurs et compléter la feuille page N°7

***Appelez le professeur***

**Rangez le poste de travail.**

| | | | | | |
|---|---|---|---|---|---|
| **Autonomie attendue** | | | | | |
| **Autonomie** | | | | | |
| **Appréciation sur l'activité** | | | | | |
| + → +++++ | + | ++ | +++ | ++++ | +++++ |
| **Poste de travail** | | | | | |
| **Comportement** | | | | | |

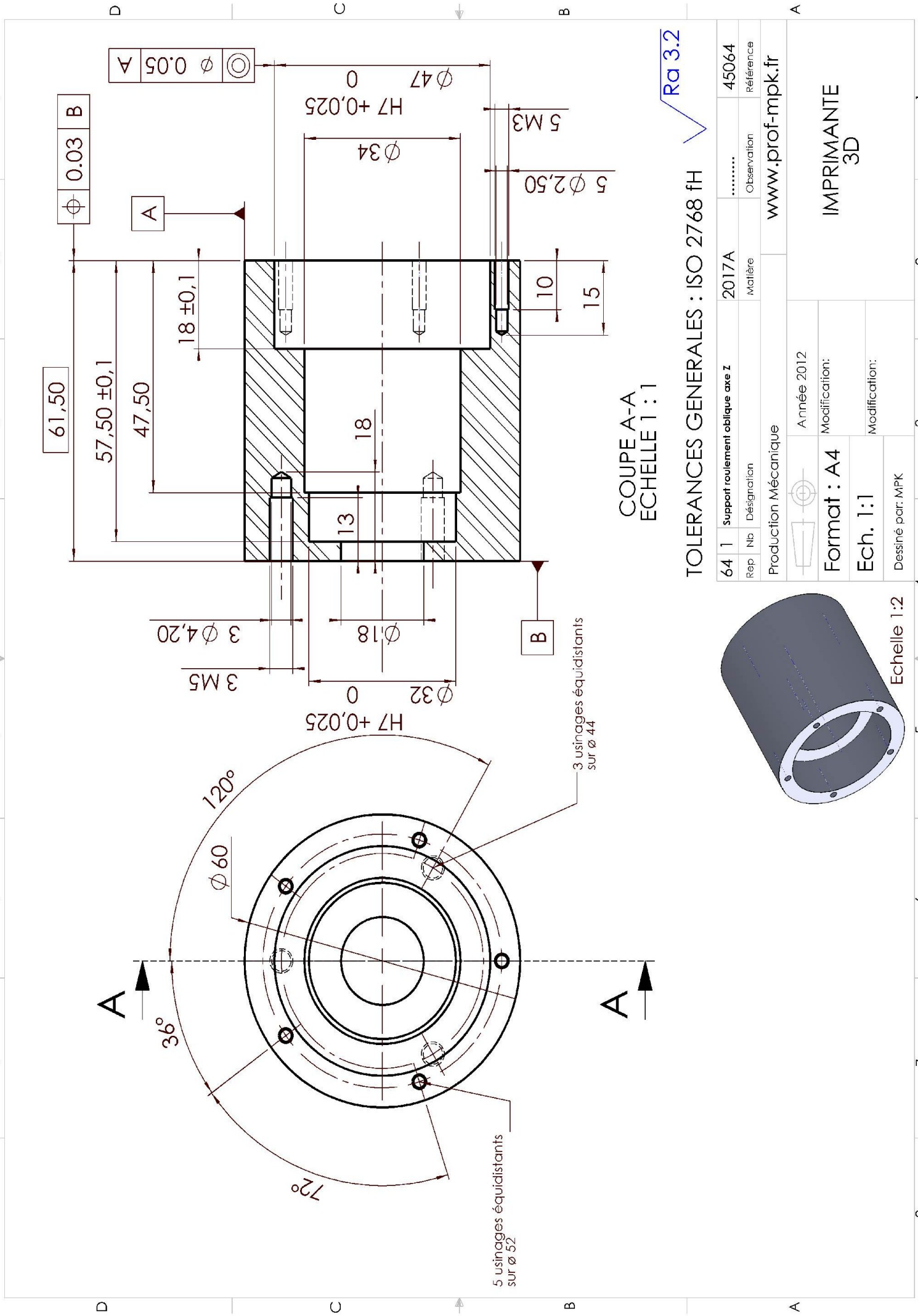
COUPE A-A
ECHELLE 1 : 1
TOLERANCES GENERALES : ISO 2768 fH
Ra 3.2
61,50
57,50 ±0,1
47,50
18 ±0,1
18
13
10
15
Ø34
Ø47 0
H7 +0,025
5 M3
5 Ø2,50
Ø18
Ø32 0
H7 +0,025
3 M5
3 Ø4,20
0.03 B
Ø 0.05 A
A
B
Ø60
120°
36°
72°
3 usinages équidistants sur ø 44
5 usinages équidistants sur ø 52
64 1 Support roulement oblique axe z 2017A ..... 45064
Rep Nb Désignation Matière Observation Référence
Production Mécanique
www.prof-mpk.fr
IMPRIMANTE 3D
Année 2012
Format : A4
Ech. 1:1
Modification:
Modification:
Dessiné par: MPK
Echelle 1:2

## Dessin 1, contrôle de coaxialité

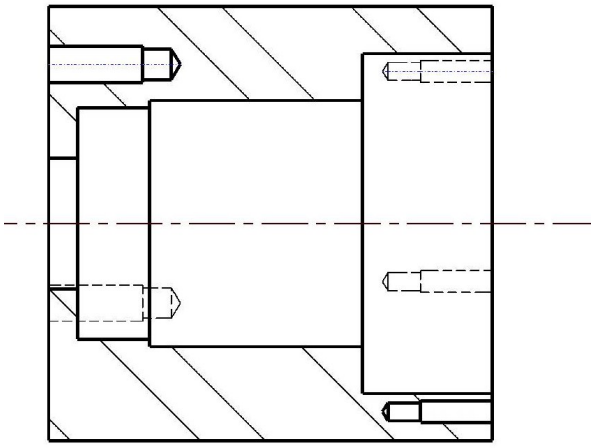

## Dessin 2, contrôle de localisation

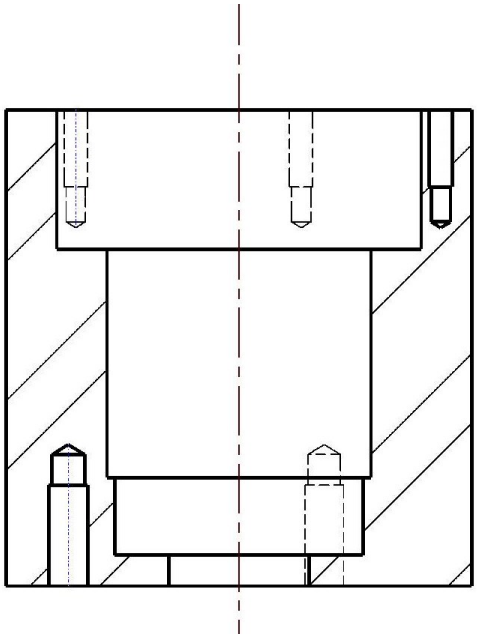

# Contrôle géométrique «  COAXIALITE »

Représenter le contrôle de la tolérance géométrique.
(représenter tous les éléments pour le contrôle)
En rouge la surface de référence.
En vert la surface à contrôler.
En bleu la zone de tolérance.

# Contrôle géométrique «  LOCALISATION / PARALLÉLISME »

Représenter le contrôle de la tolérance géométrique.
(représenter tous les éléments pour le contrôle)
En rouge la surface de référence.
En vert la surface à contrôler.
En bleu la zone de tolérance.

# Fiche de contrôle « Support roulement

| Pièce N° | Tolérance géométrique | Tolérance | Cote nominale | Valeur mini | Valeur maxi | | |
|---|---|---|---|---|---|---|---|
| 1 | COAXIALITE | Ø 0,05 | | | | | |
| 2 | COAXIALITE | Ø 0,05 | | | | | |
| 3 | COAXIALITE | Ø 0,05 | | | | | |
| 4 | COAXIALITE | Ø 0,05 | | | | | |
| 5 | COAXIALITE | Ø 0,05 | | | | | |
| 1 | LOCALISATION / PARALLÉLISME | 0,03 | 61,5 | | | | |
| 2 | LOCALISATION / PARALLÉLISME | 0,03 | 61,5 | | | | |
| 3 | LOCALISATION / PARALLÉLISME | 0,03 | 61,5 | | | | |
| 4 | LOCALISATION / PARALLÉLISME | 0,03 | 61,5 | | | | |
| 5 | LOCALISATION / PARALLÉLISME | 0,03 | 61,5 | | | | |
| | | | | | | | |
| | | | | | | | |
| | | | | | | | |
| | | | | | | | |
| | | | | | | | |
| | | | | | | | |
| | | | | | | | |
| | | | | | | | |
| | | | | | | | |
| | | | | | | | |
| | | | | | | | |